1.-

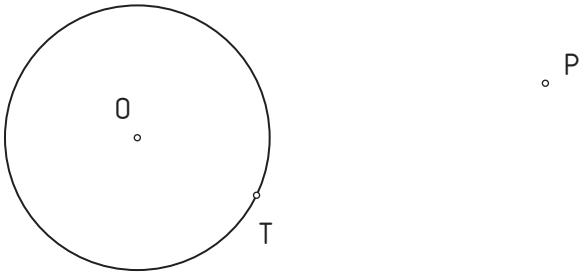

Hallar la circunferencia tangente a la circunferencia ***O*** en el punto ***T*** y que pase por el punto ***P***.

2.-

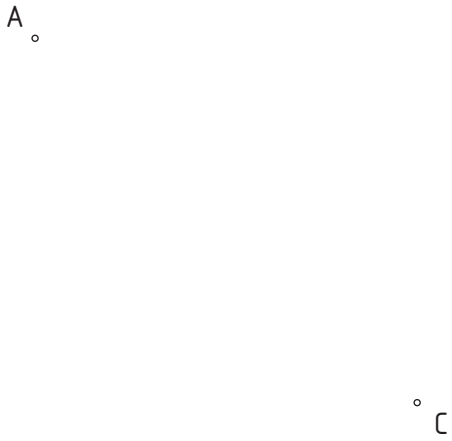

Dibuja una circunferencia que pase por los puntos A, B y C.

3.-

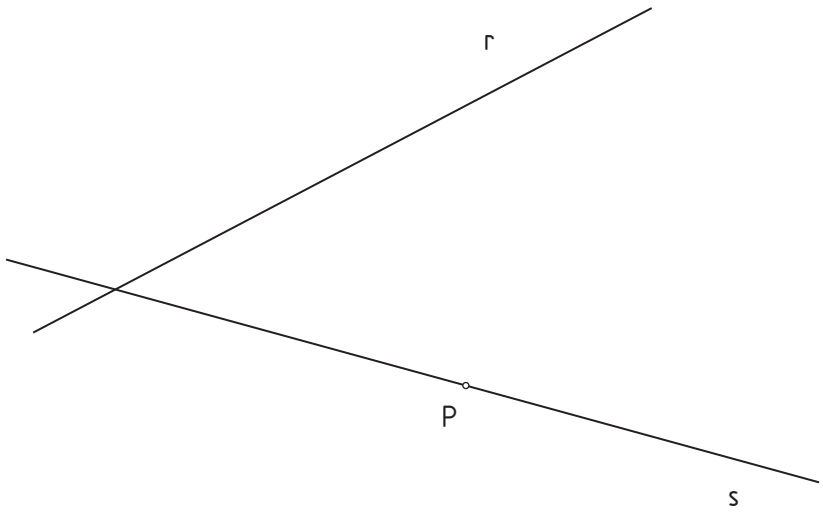

Traza la circunferencia tangente a las rectas ***r*** y ***s*** por el punto ***P***.

4.-

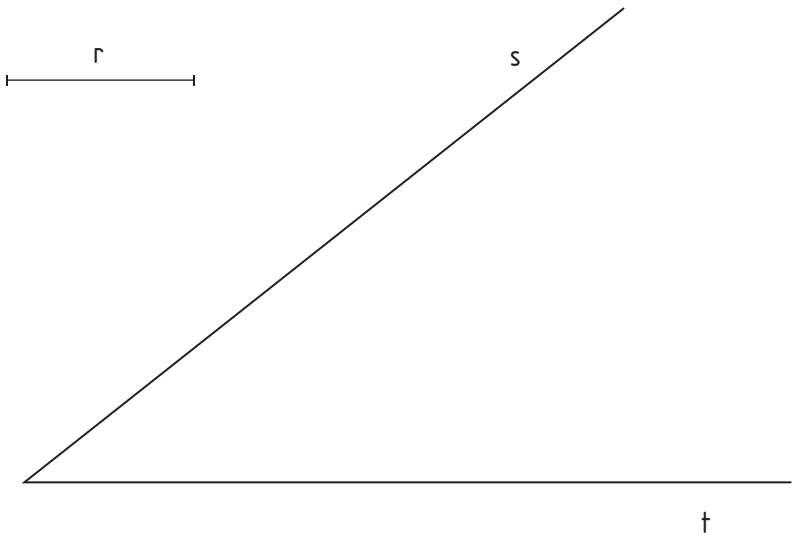

Dibuja la circunferencia de radio ***r*** tangente a las rectas dadas.

08 TANGENCIAS 1

Nombre y Apellidos: Grupo:

tgpooley