1.-

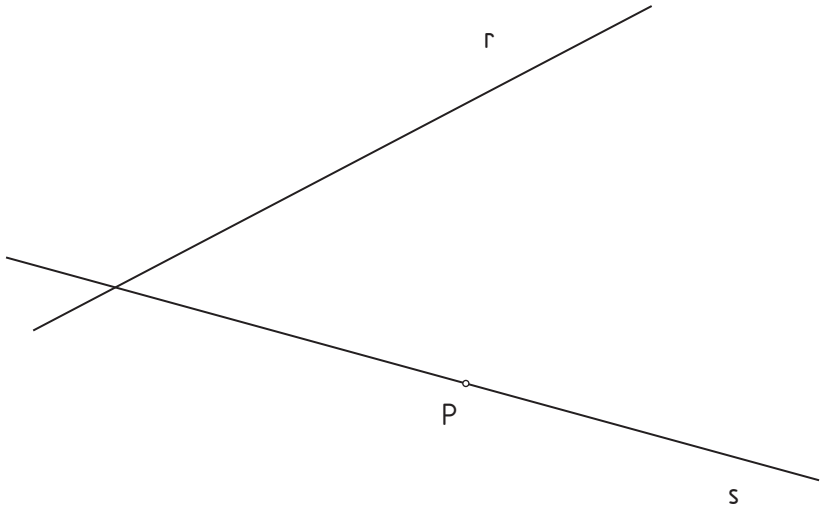

Traza la circunferencia tangente a las rectas **r** y **s** por el punto **P**.

2.-

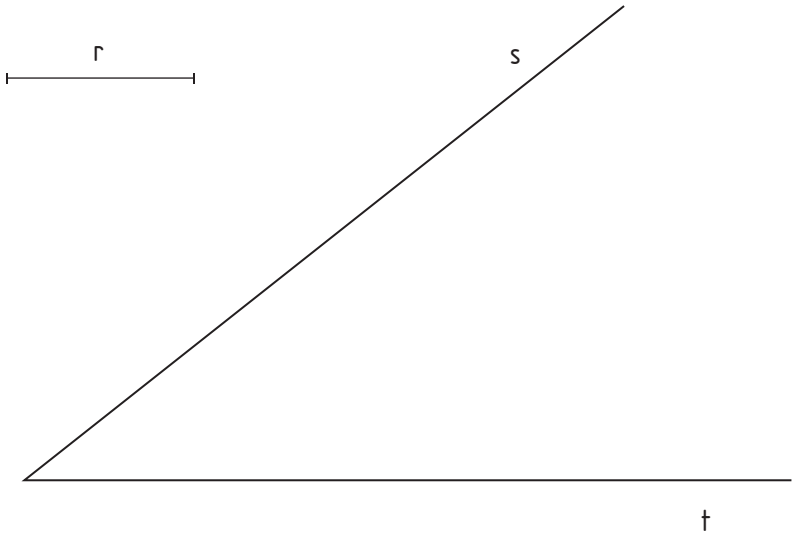

Dibuja la circunferencia de radio **r** tangente a las rectas dadas.

3.-

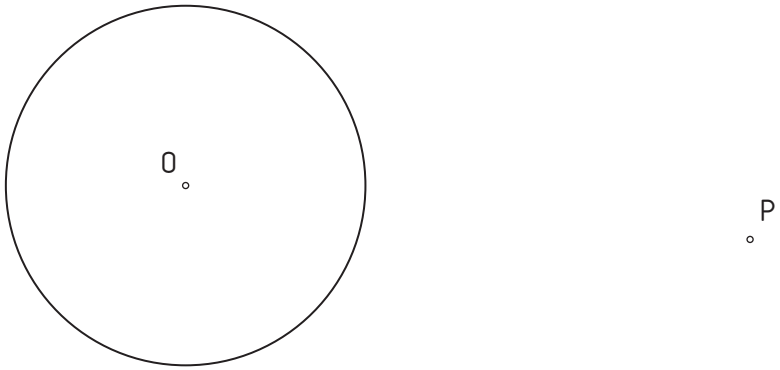

Traza dos rectas tangentes a la circunferencia **O** desde el punto **P** exterior a ella.

4.-

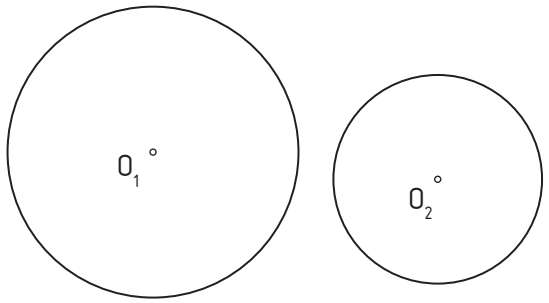

Dibuja una circunferencia de **radio 20 mm**., tangente exterior a las circunferencias dadas.

14 TANGENCIAS 2

Nombre y Apellidos: Grupo:

tgpooley